ГЛАВА 1

Числа до 1000

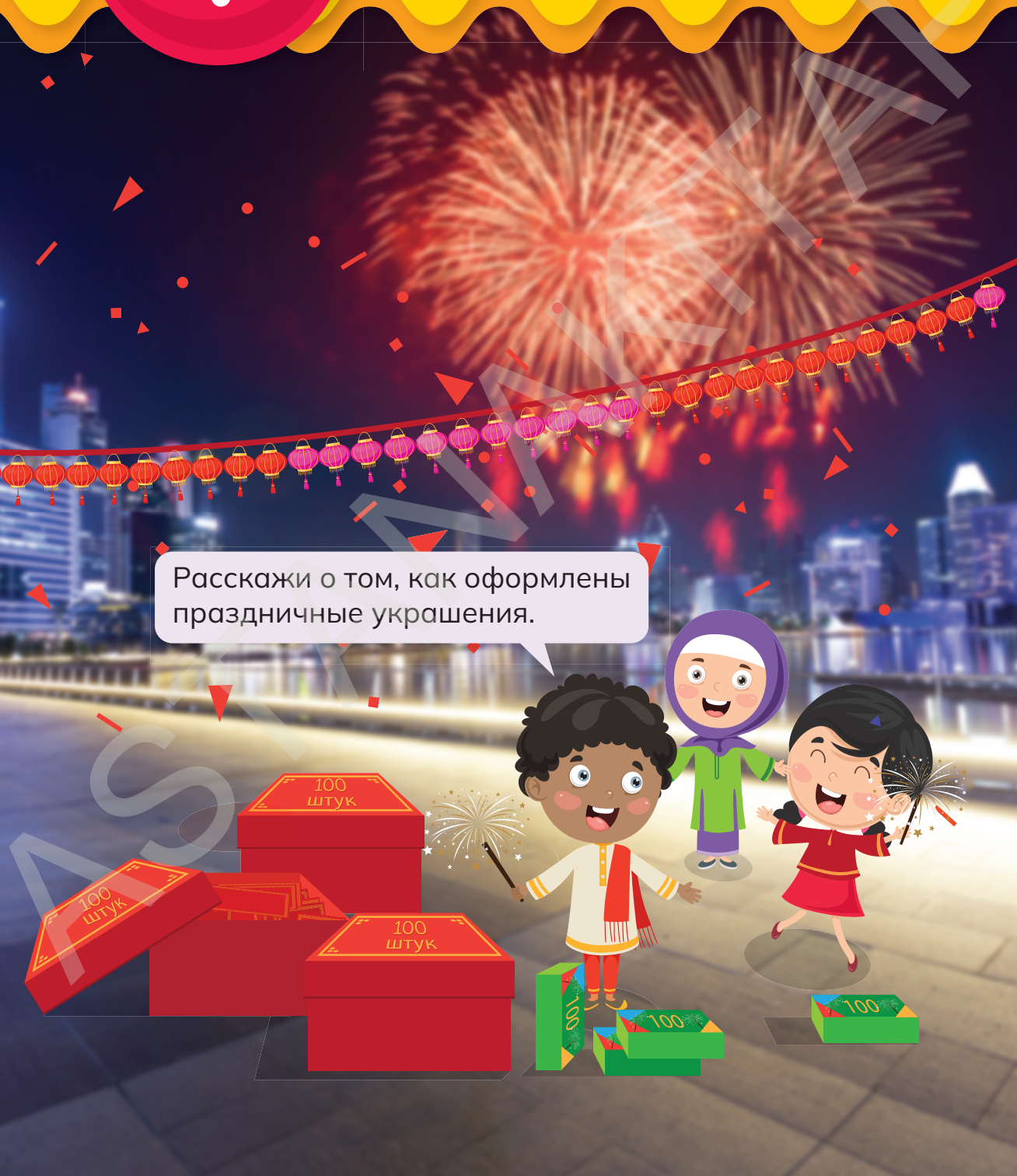

ASYMPTOTA

Урок 1

Счет сотнями до 1000

Вводное задание

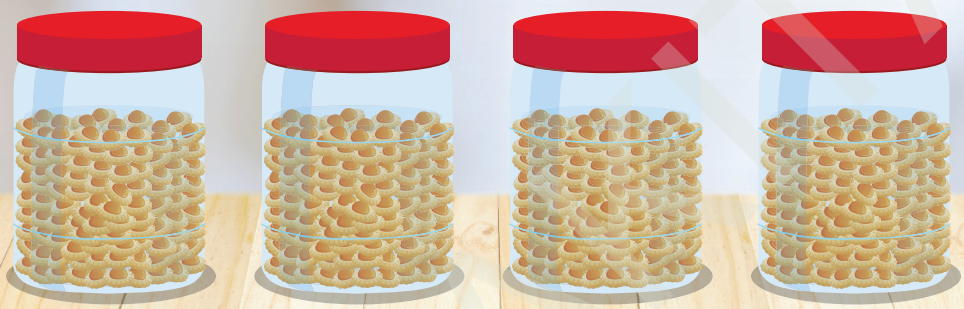

Оцени количество ананасовых пирожных.

Подумай, как проверить свою оценку.

Идеи наших друзей

Способ

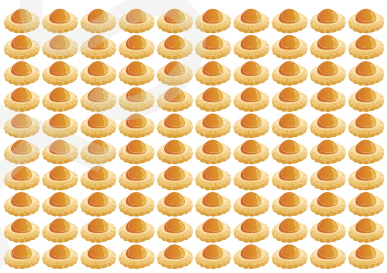

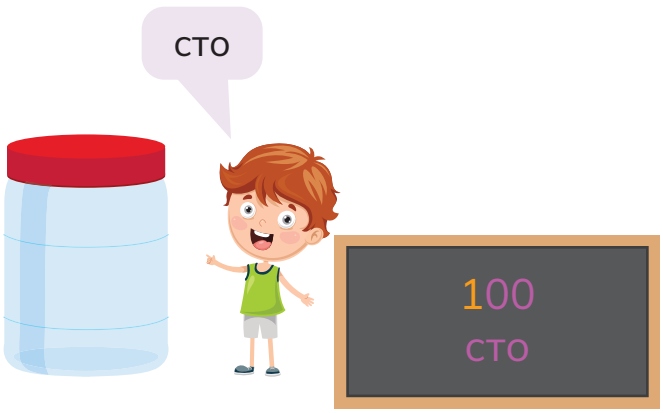

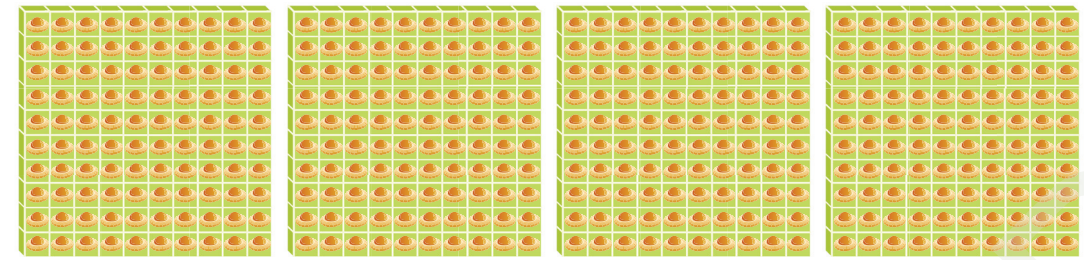

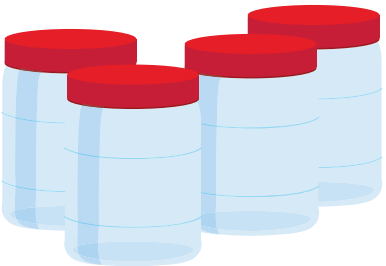

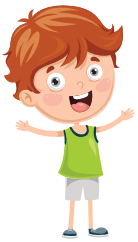

четыре сотни

400
четыреста

Способ

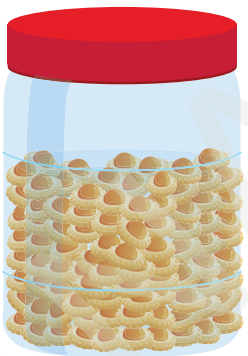

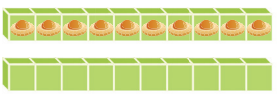

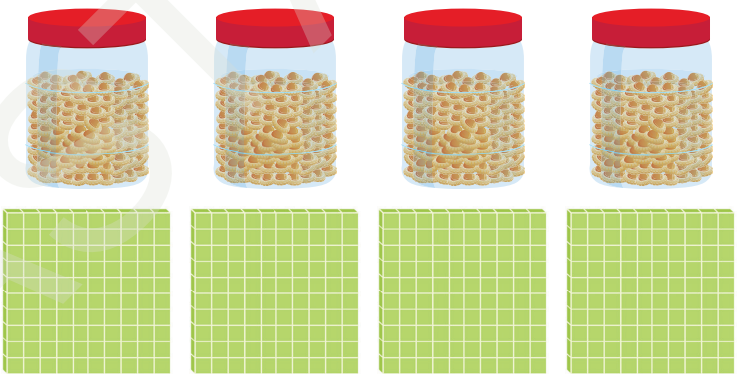

400
четыреста

Четыре сотни составляют 400.

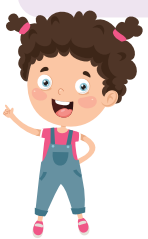

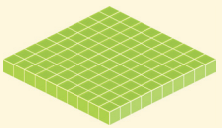

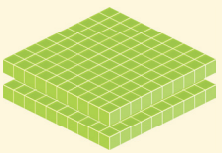

100
сто

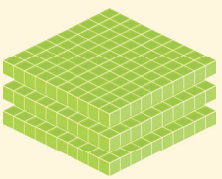

200
двести

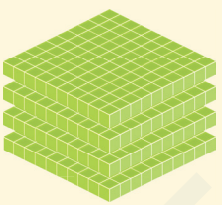

300
триста

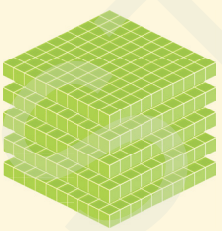

400
четыреста

500
пятьсот

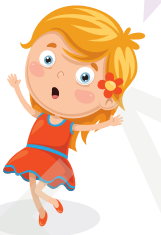

В числительных и прописью.

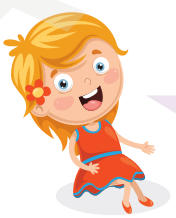

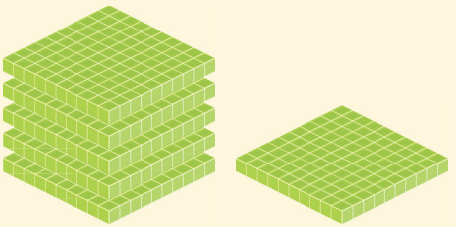

Сколько всего сотен?

АСТАНАКІТАР

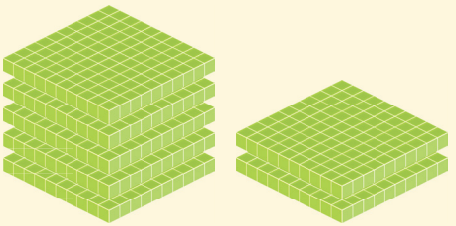

600
шестьсот

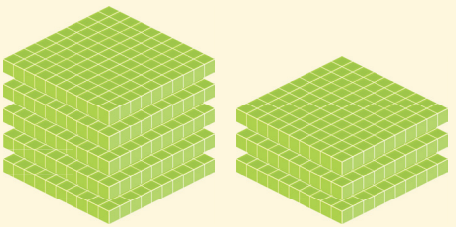

700
семьсот

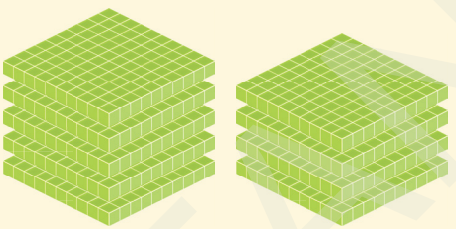

800
восемьсот

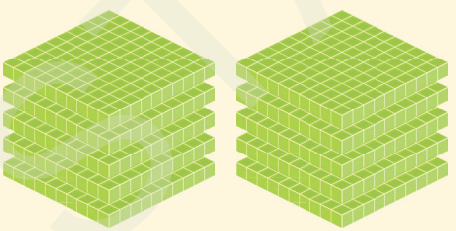

900
девятьсот

1000
одна
тысяча

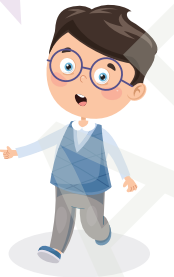

Считай до 1000.
100, 200, 300, ...

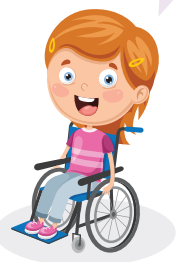

Сколько сотен составляет тысячу?

АСТАНАКІТАР