ГЛАВА 1

Числа до 10 000

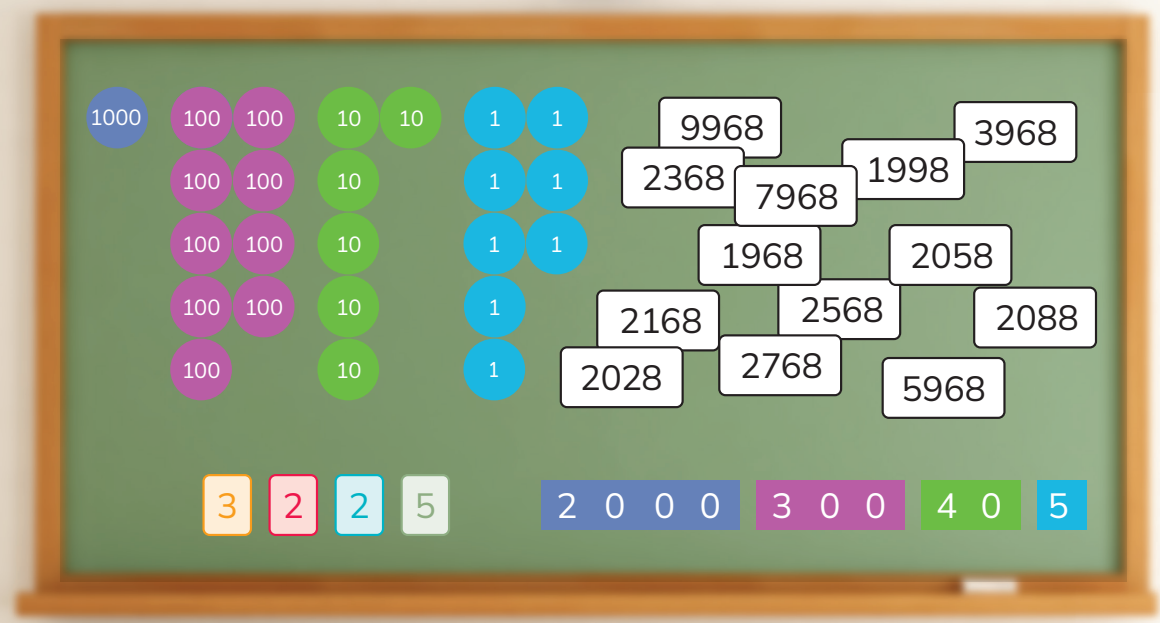

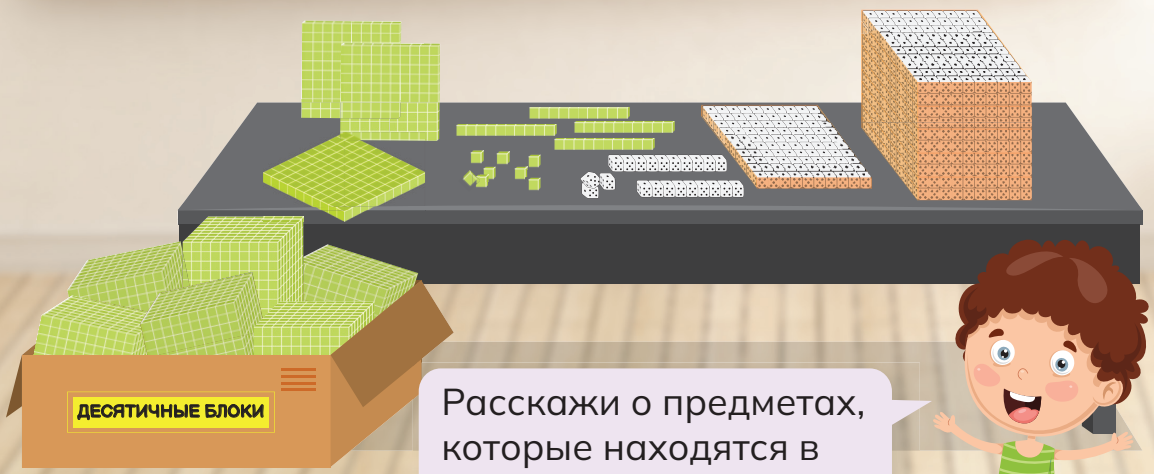

Расскажи о предметах, которые находятся в кабинете математики.

Урок 1

Счет в тысячах до 10 000

Вводное задание

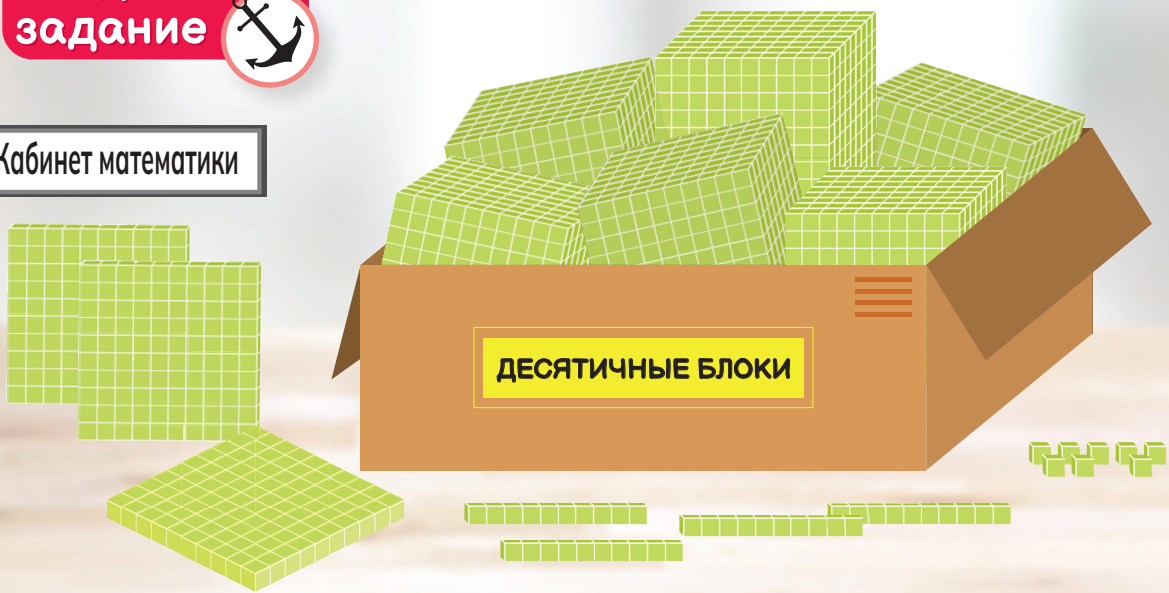

Кабинет математики

представляет 1.
Подумай, каким способом можно написать число, изображенное блоками в коробке.

Идеи наших друзей

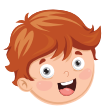

думает, что в коробке 6 блоков.

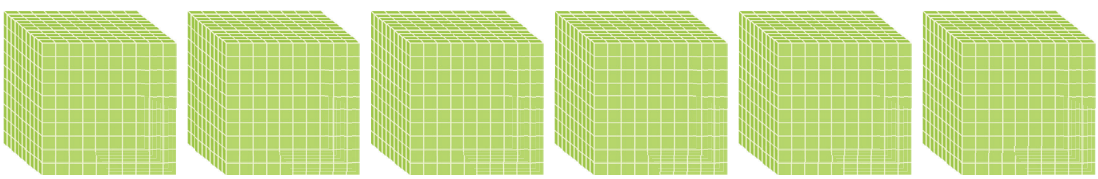

Ты согласен?

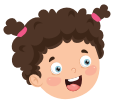 думает, что каждый блок представляет 1000.

10 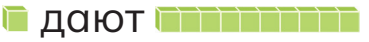 дают .

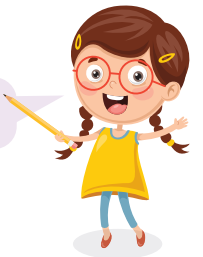

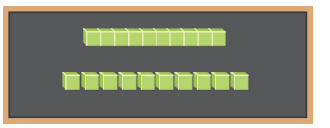

10 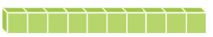 дают 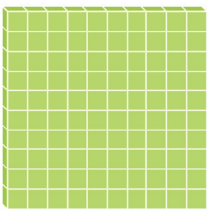 .

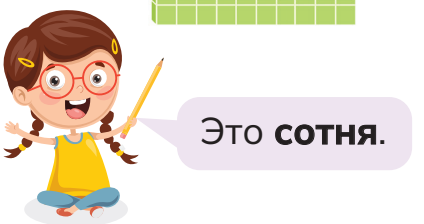

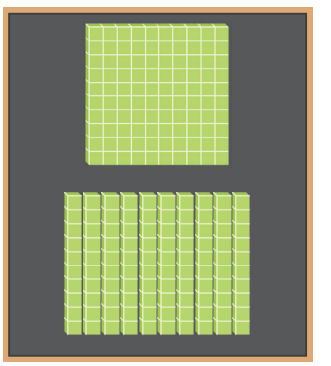

10 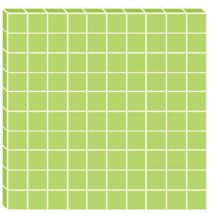 дают 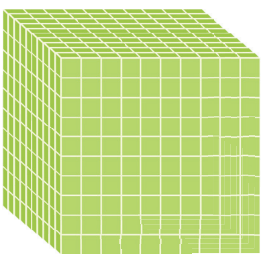 .

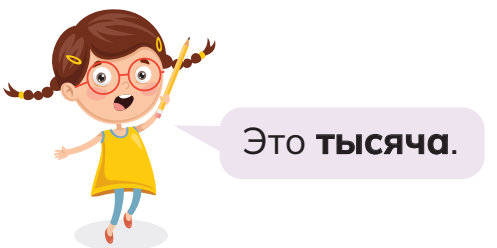

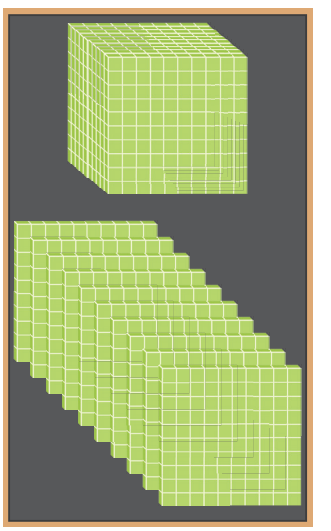

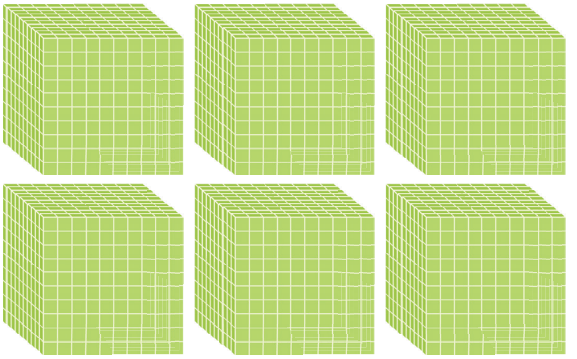

Способ 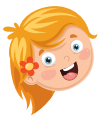

6 тысяч

Способ 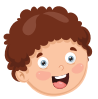

1000 1000 1000 1000 1000 1000

числовые диски

Способ 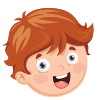

6000

Числами

Способ 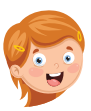

Шесть тысяч

Словами