# 1 ТАРАУ

# 10 000-ға дейінгі сандар

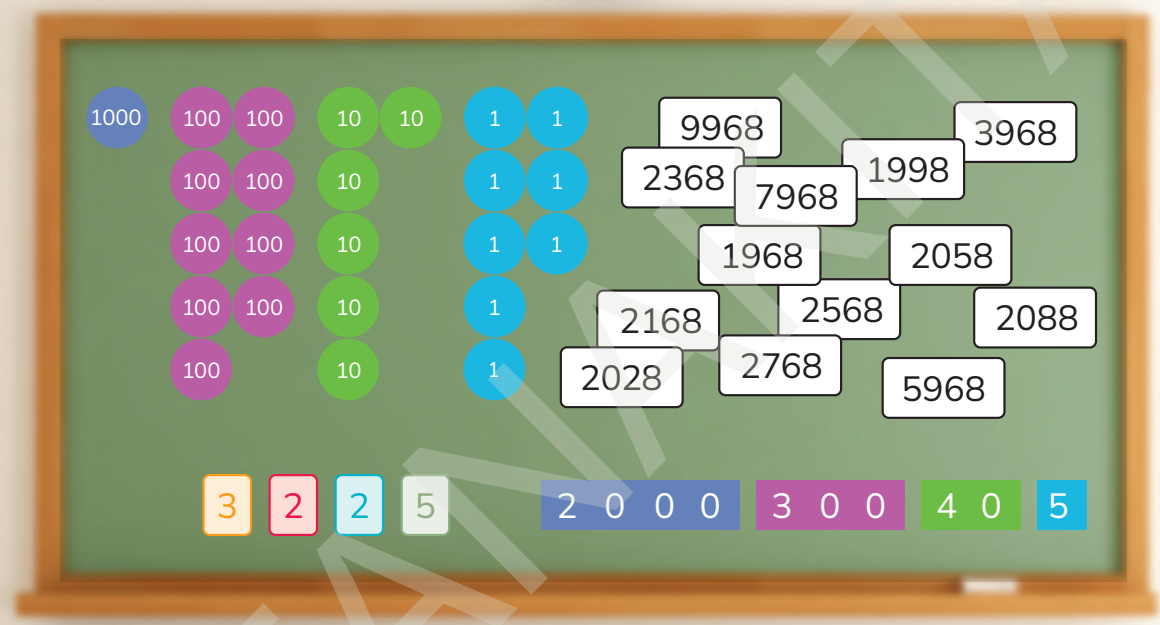


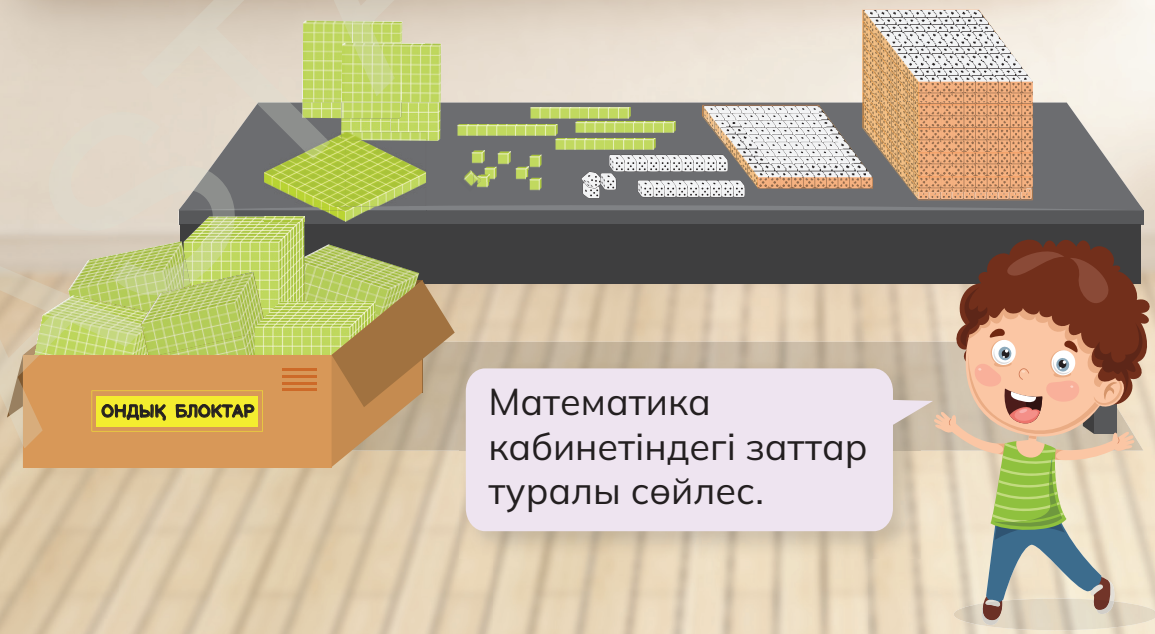


Математика кабинетіндегі заттар туралы сөйлес.

# 1 Сабақ Мыңдықпен 10 000-ға дейін санау

## Кіріспе тапсырма

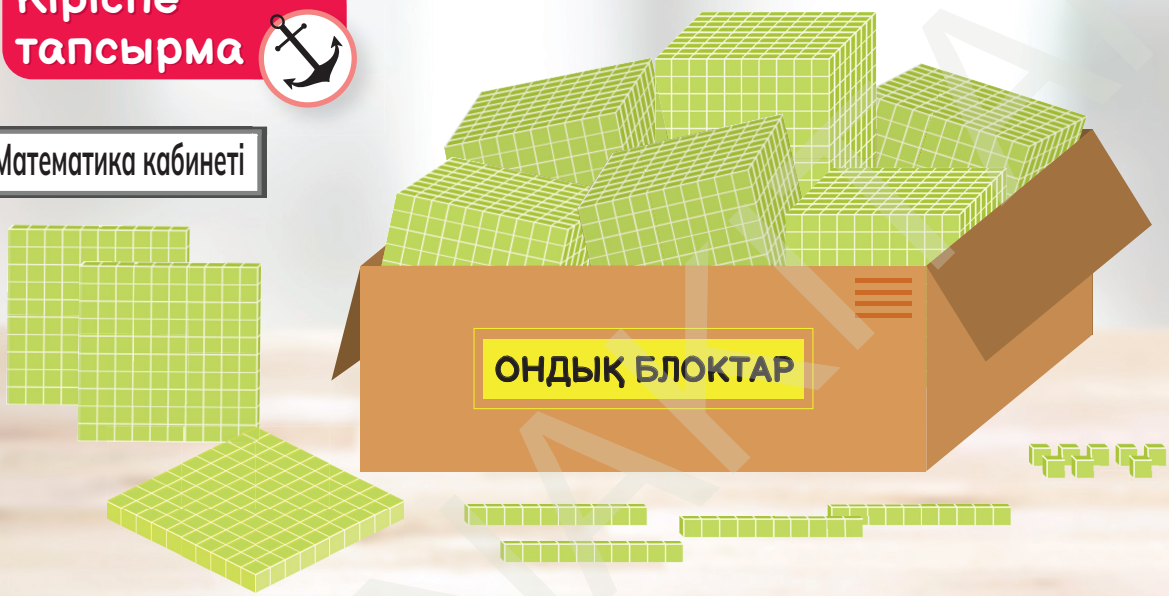

Математика кабинеті

1-ді білдіреді.
Қораптағы блоктар санын жазу жолын ойластыр.

## Достарымыздың ойы

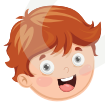

қорапта 6 блок бар деп ойлайды.

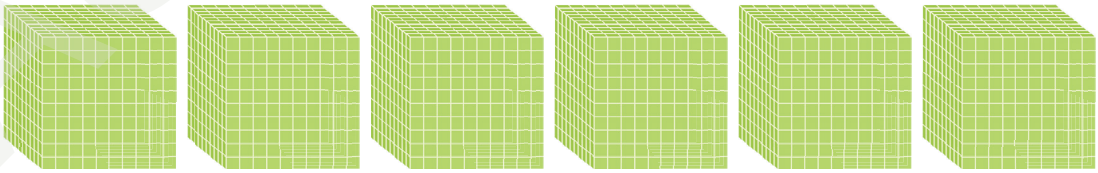

Сен осы оймен келісесің бе?

ASTANAKITAP

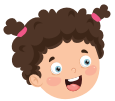

әр блок 1000-ды құрайды деп ойлайды.

10 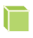 біріксе 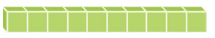 .

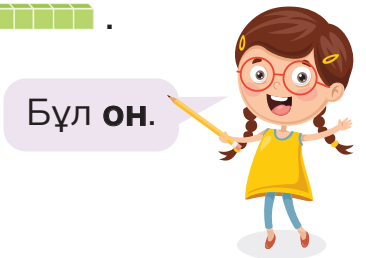


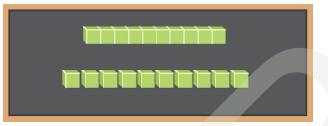

10 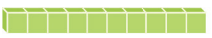 біріксе 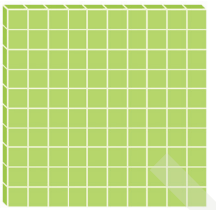 .

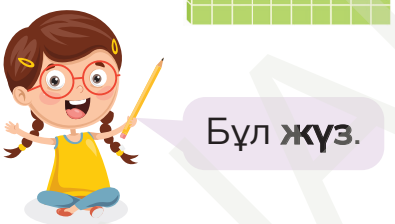


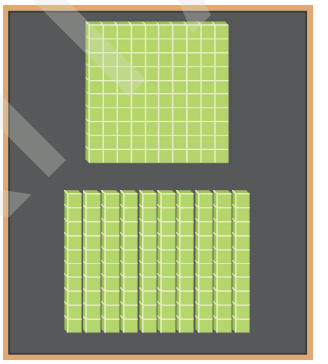

10 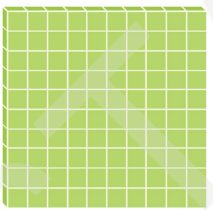 біріксе 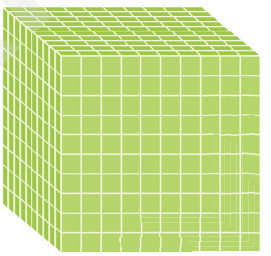 .

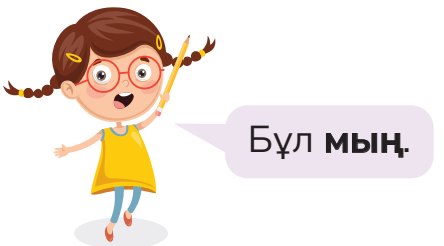


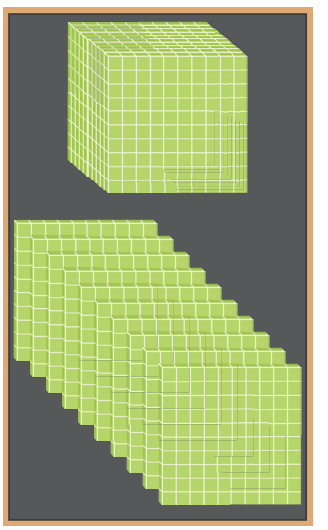

ASANAKITAP

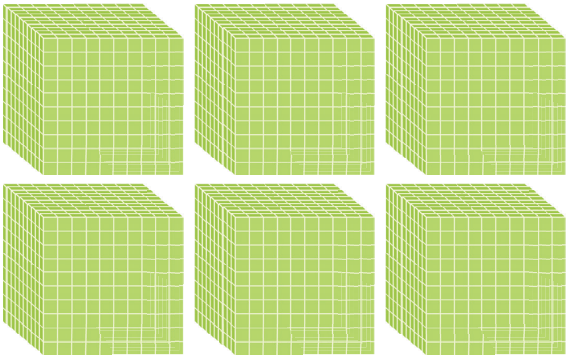

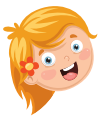

жолы

6 мыңдық

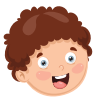

жолы

1000 1000 1000 1000 1000 1000

сандық диск

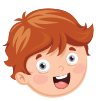

жолы

6000

цифрмен

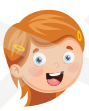

жолы

алты мың

жазбаша

ASTANAKITAP